Arbeitsblatt 1: Zusammengesetzte Flächen

1.

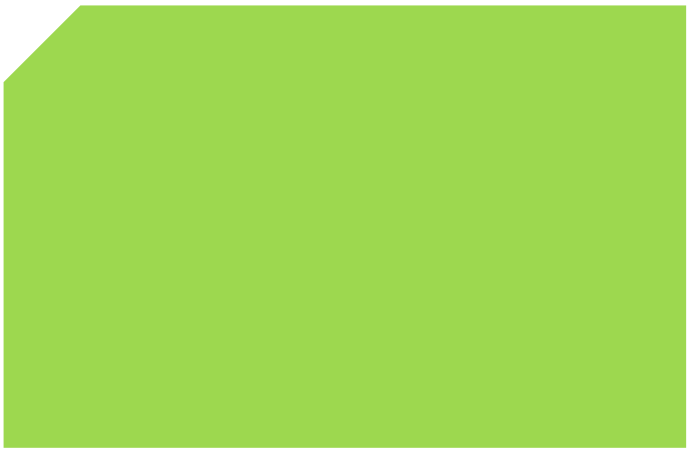

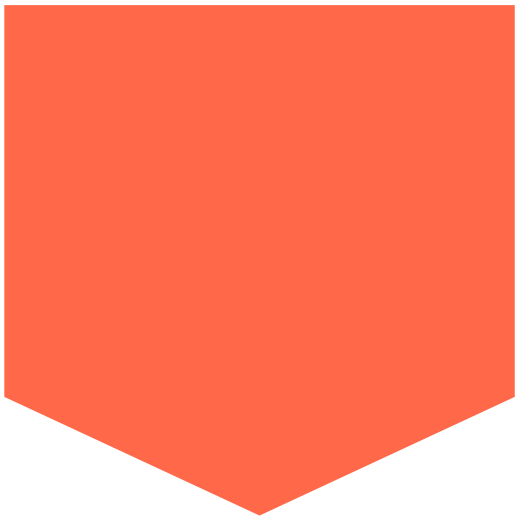

Bestimme die Teilflächen der zusammengesetzten Flächen! Du kannst sie dafür mit einer geraden Linie voneinander abtrennen.

Es haben sich Dreiecke, Quadrate und Rechtecke versteckt.

Silicon Valley Kids
© www.sivakids.de